prénom : _____ septembre 2020

évaluation de mathématiques

positionnement

CP

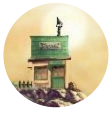

1 Ecris en chiffres le nombre d'objets de chaque collection.

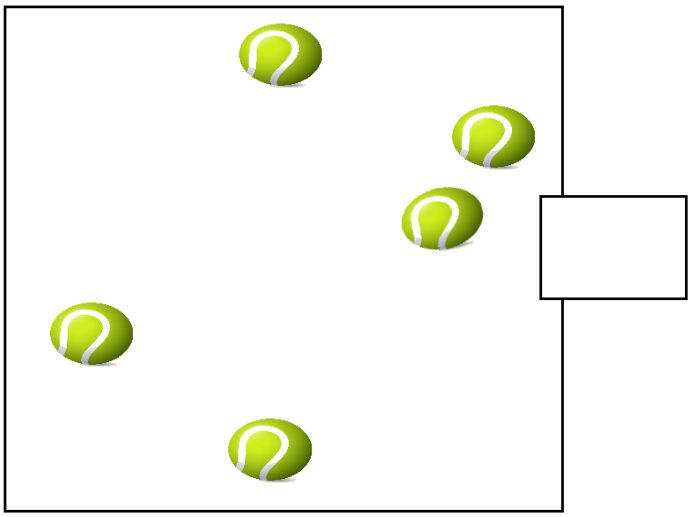

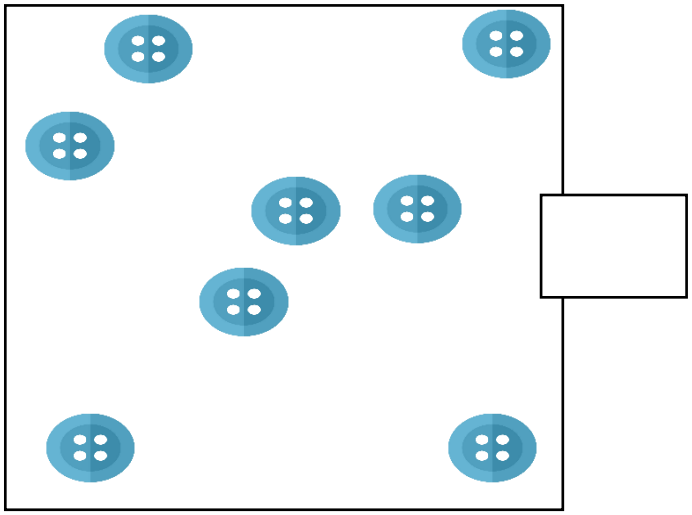

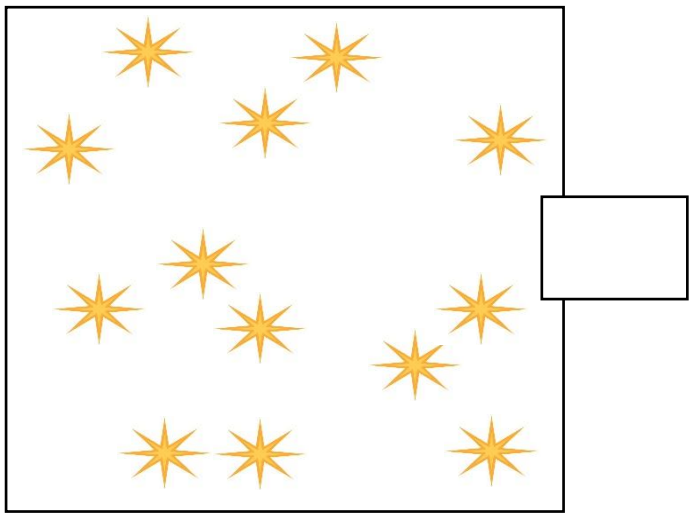

1	2	3	4	5	6	7	8	9	10	11	12	13	14	15

2 Entoure la boite où il y a le plus d'animaux.

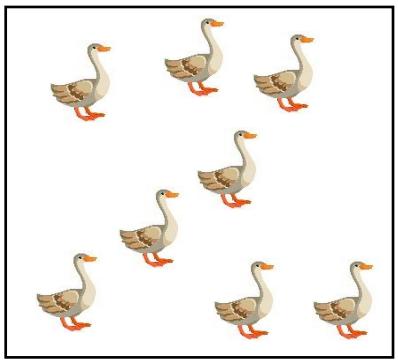

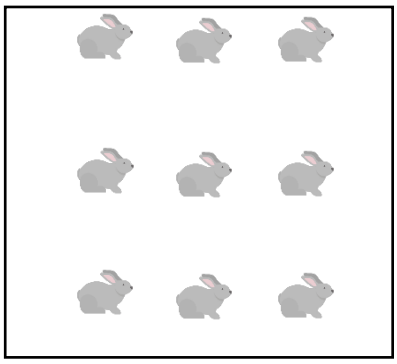

Entoure la boite où il y a le moins de jetons.

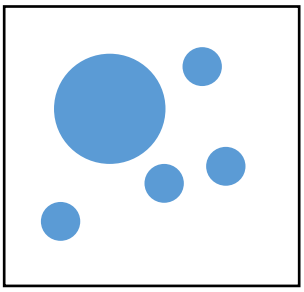

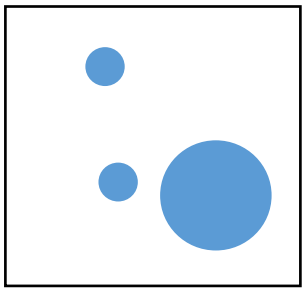

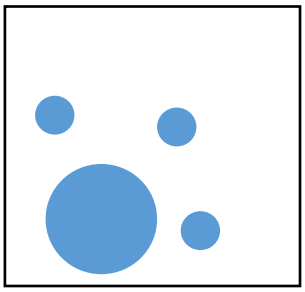

Entoure la boite où il y a le plus de triangles.

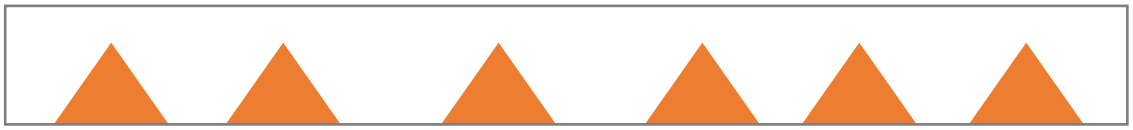

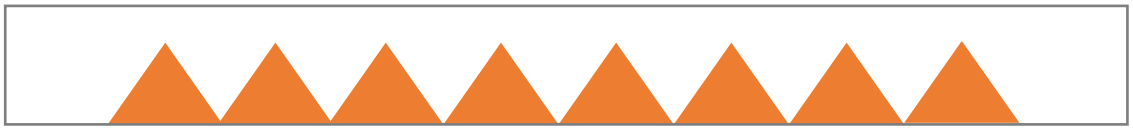

Entoure la boite où il y a autant de jetons que d'enfants.

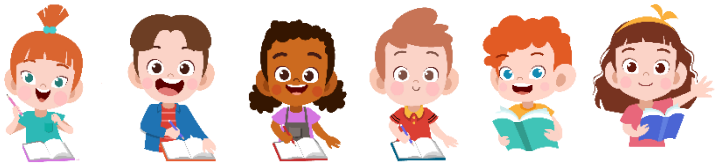

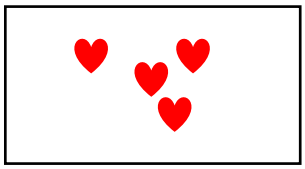

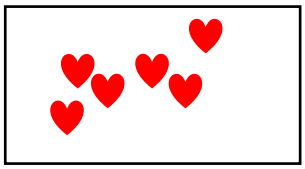

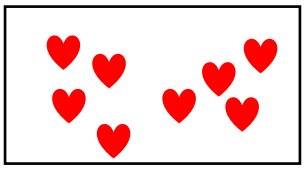

3 Entoure la deuxième poule.

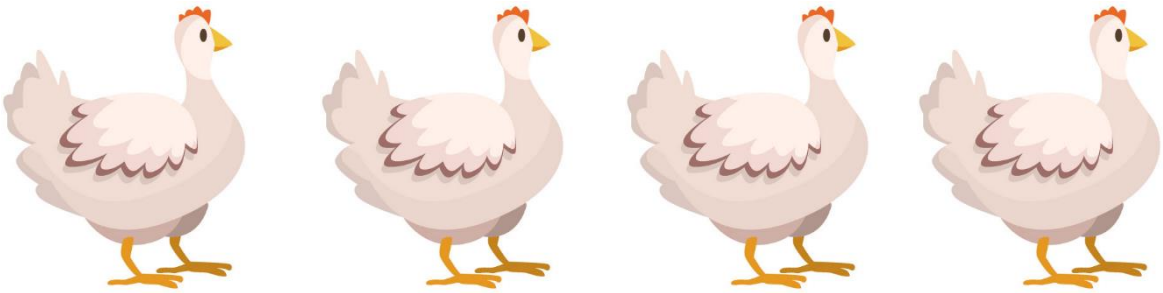

Entoure la troisième lune sur laquelle va atterrir la fusée.

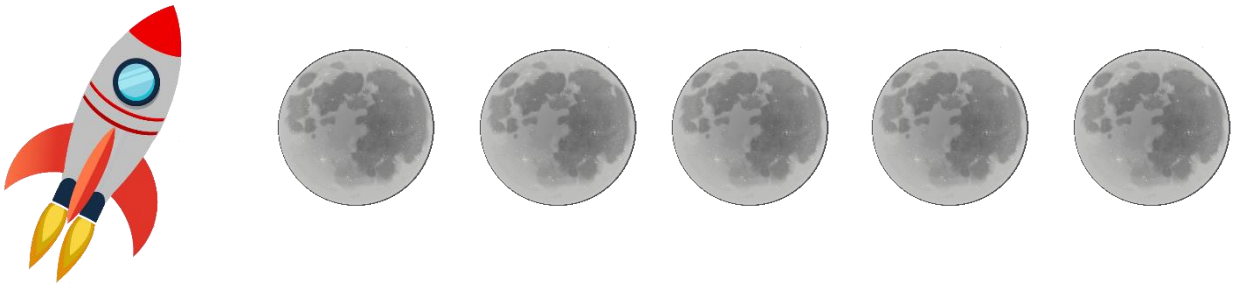

Entoure l'enfant qui passera la ligne d'arrivée en premier.

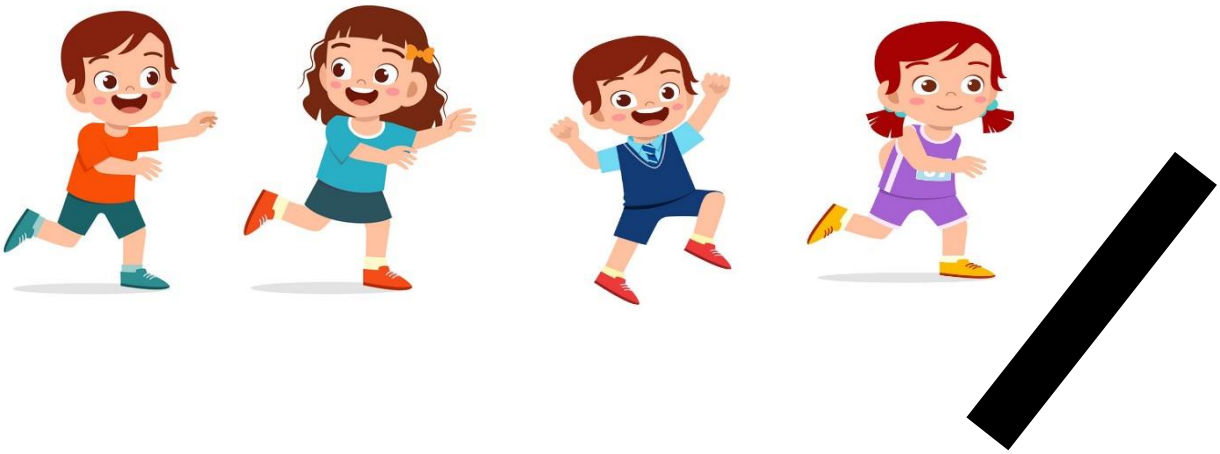

4 Réalise la collection demandée.

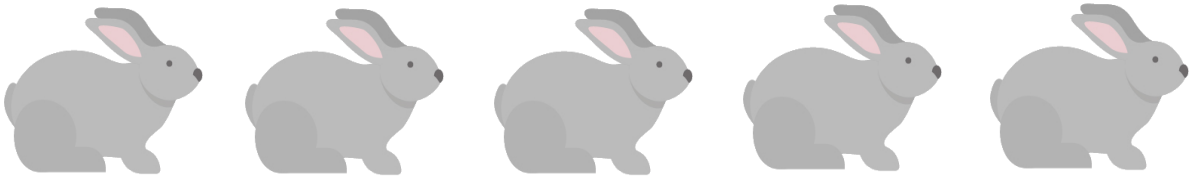

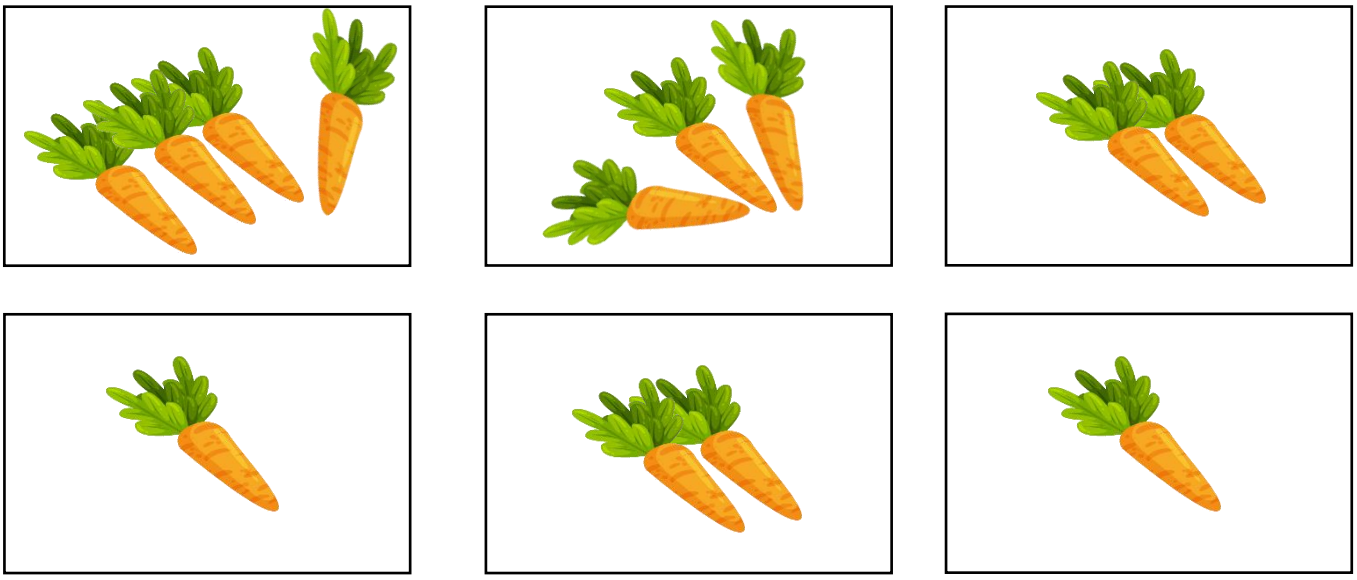

Entoure plusieurs cartes pour que les cinq lapins aient chacun une carotte.